МДОБУ «Медведевский детский сад №1 «Ягодка»

Картотека математических лабиринтов, ребусов, игр на сходства и различия, занимательных примеров

Подготовила:
воспитатель МДОБУ
Желонкина И.В.

пгт. Медведево,
2020 г.

По какой дорожке колобок сможет добраться до леса? Покажи его путь линией.

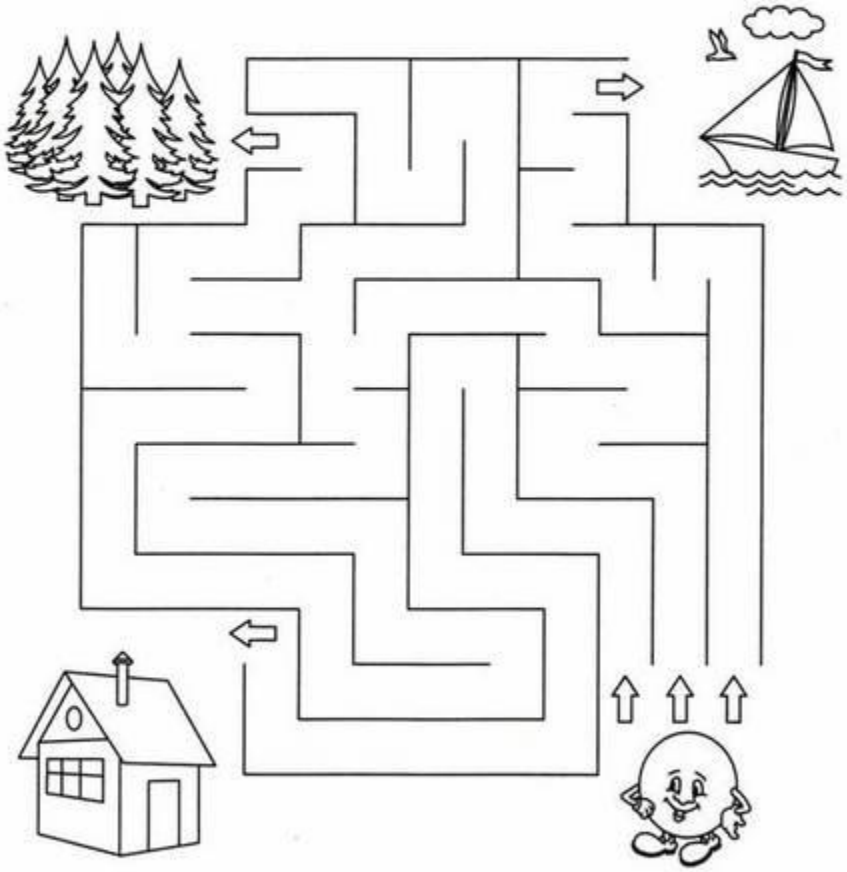

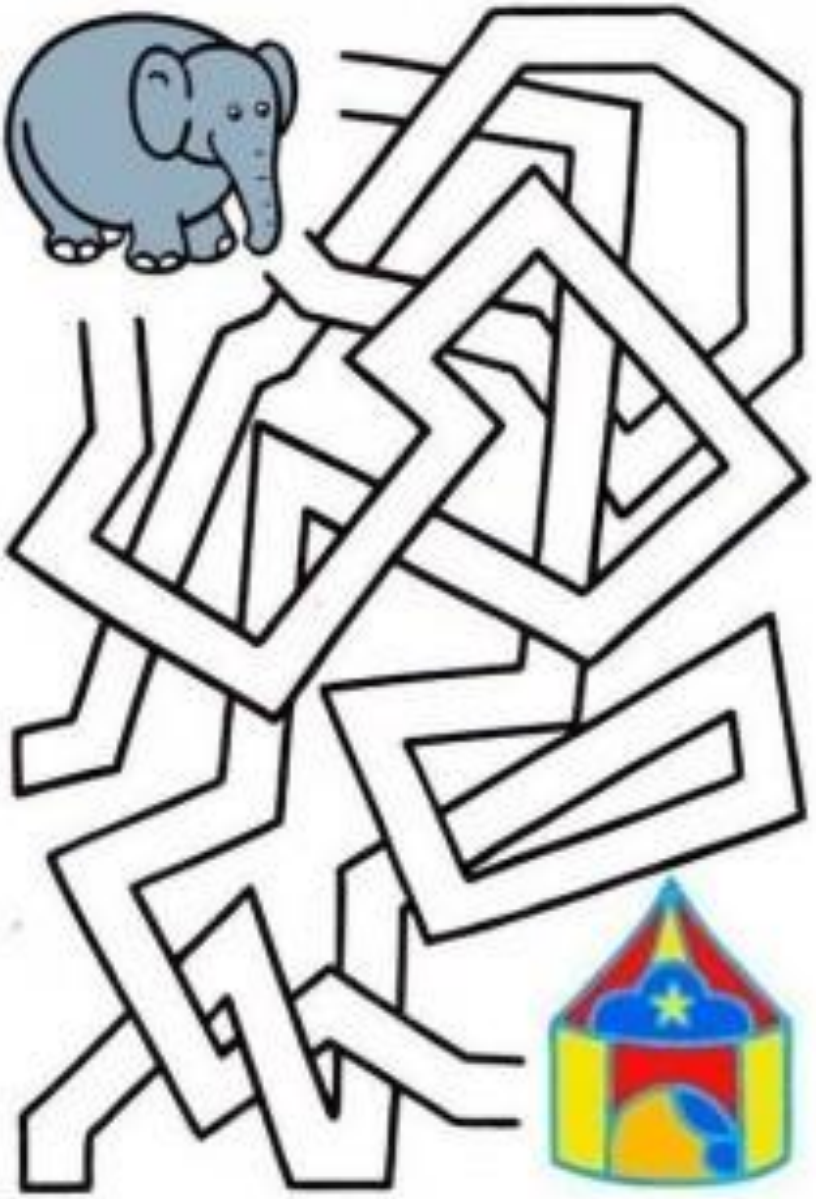

Помоги мишке добраться к малине, а пчёлке к цветку.

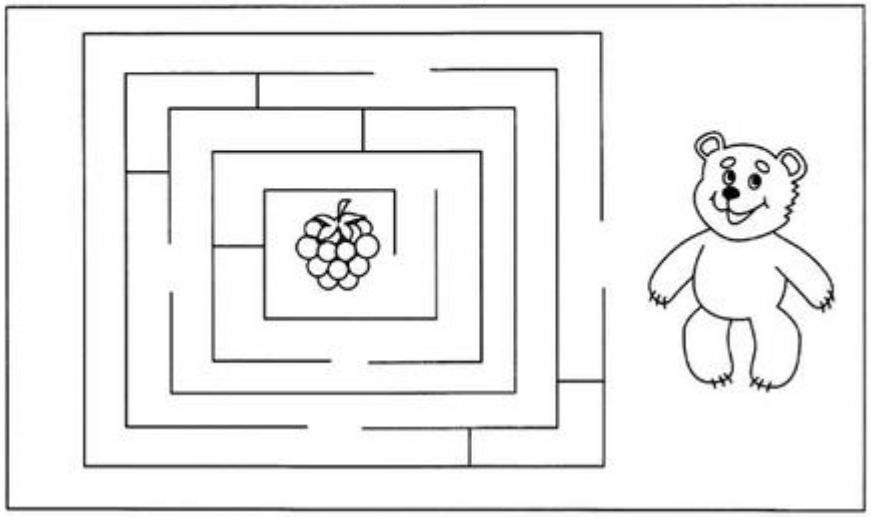

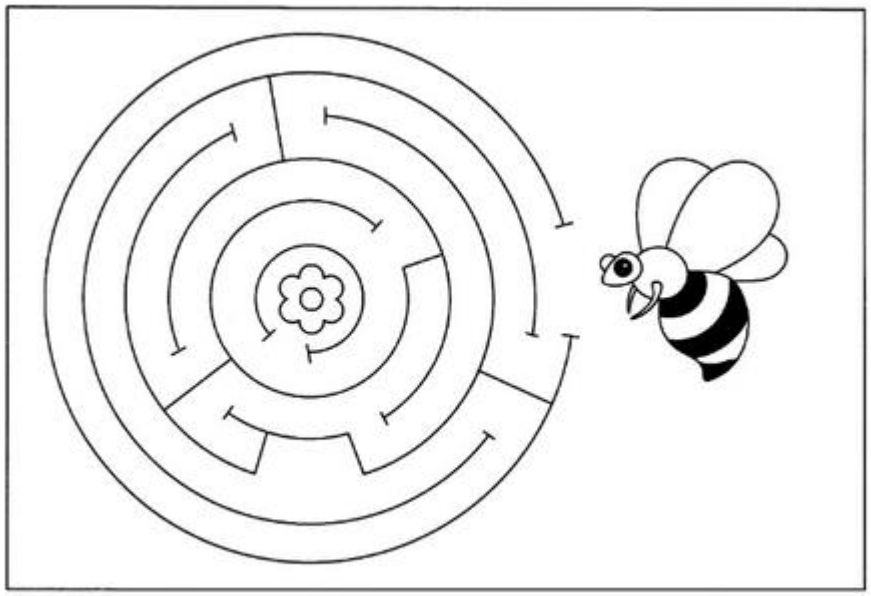

http://www.liveinternet.ru/users/maknika/

Помоги козленку добраться до своей мамы-козы.

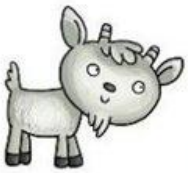

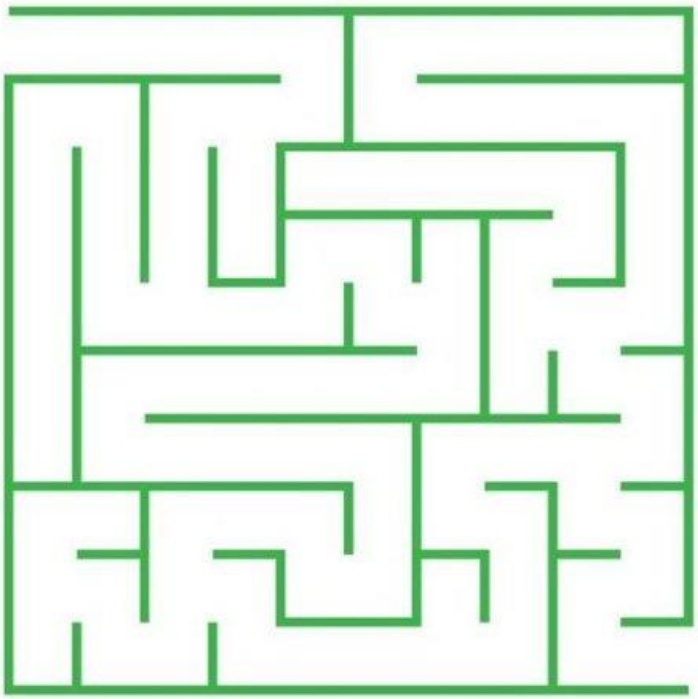

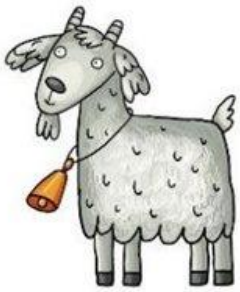

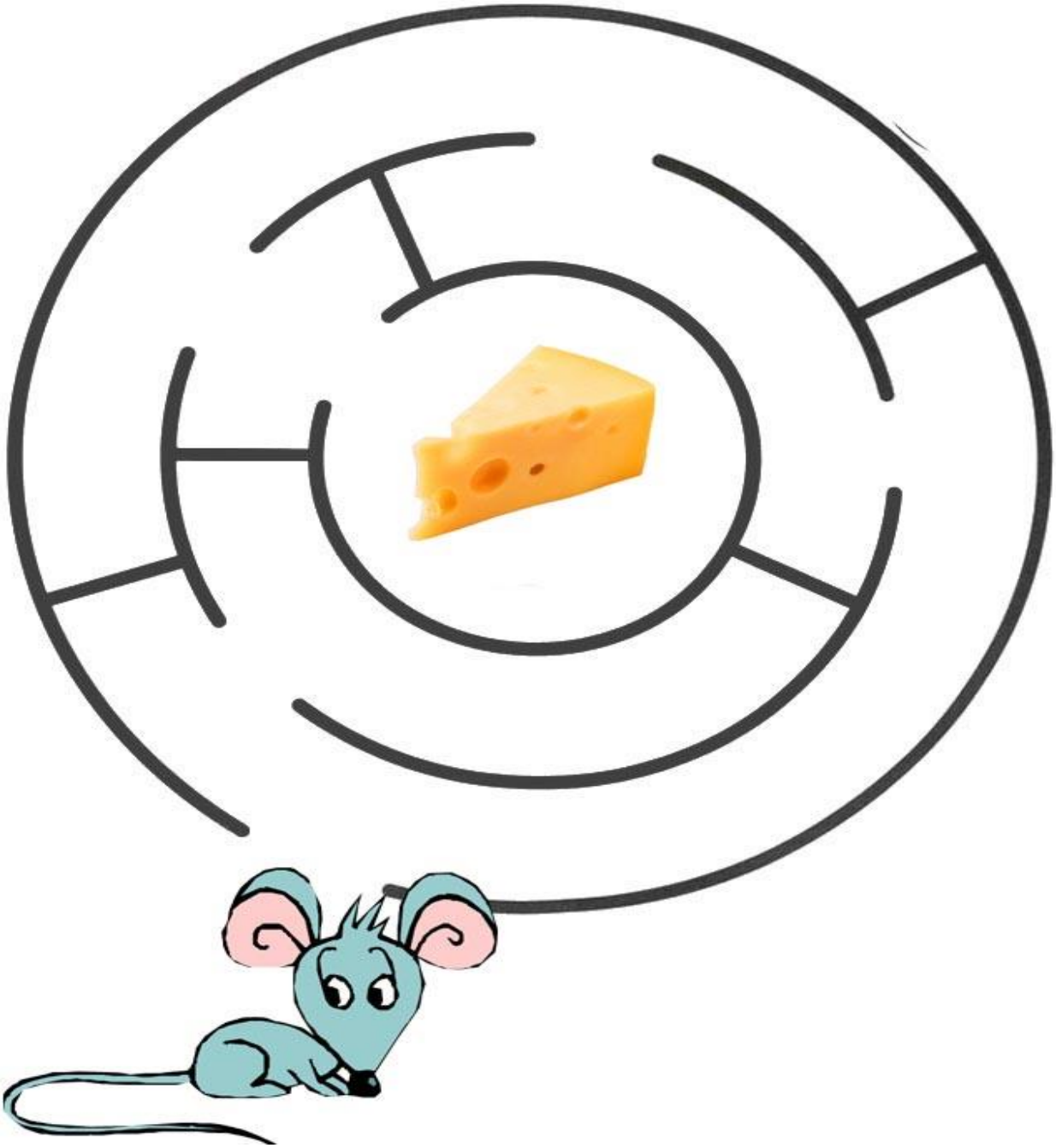

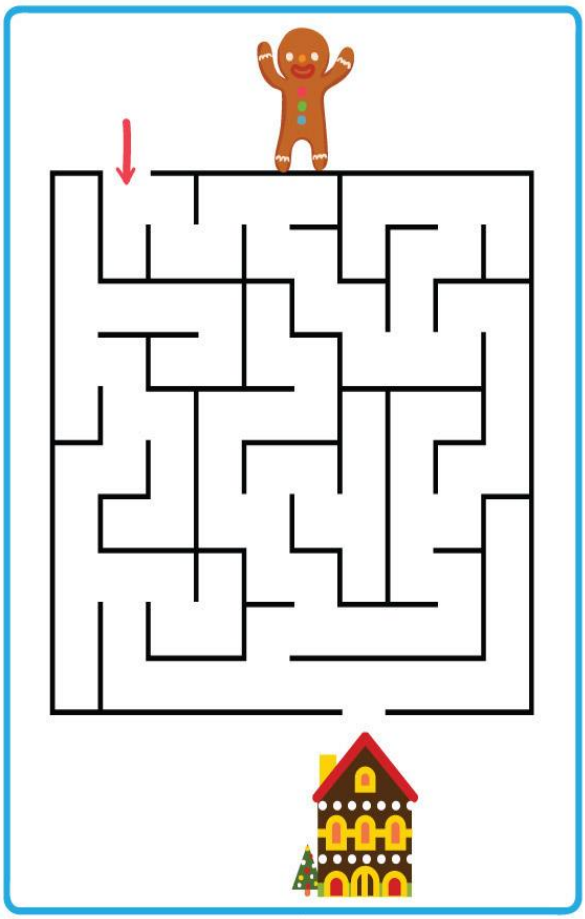

grow-clever.com

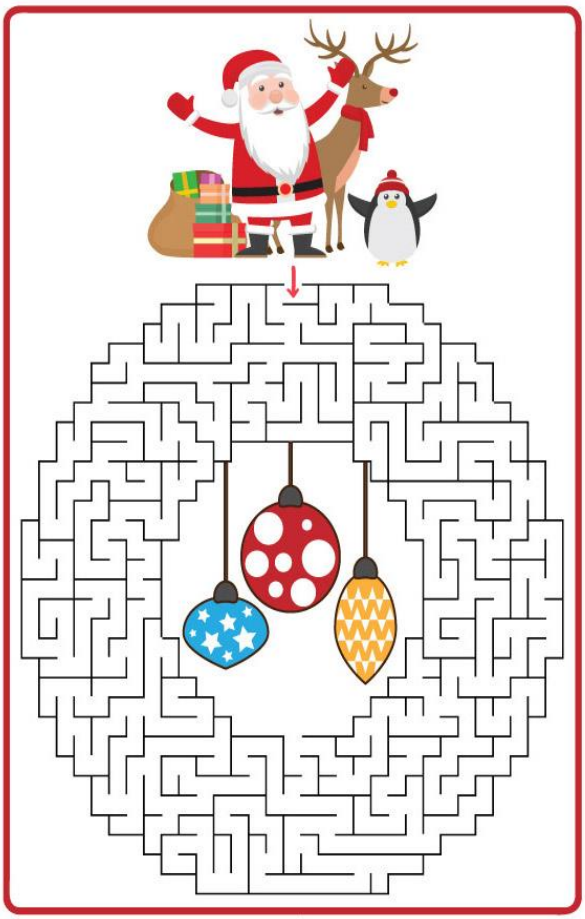

grow-clever.com

Голодные животные

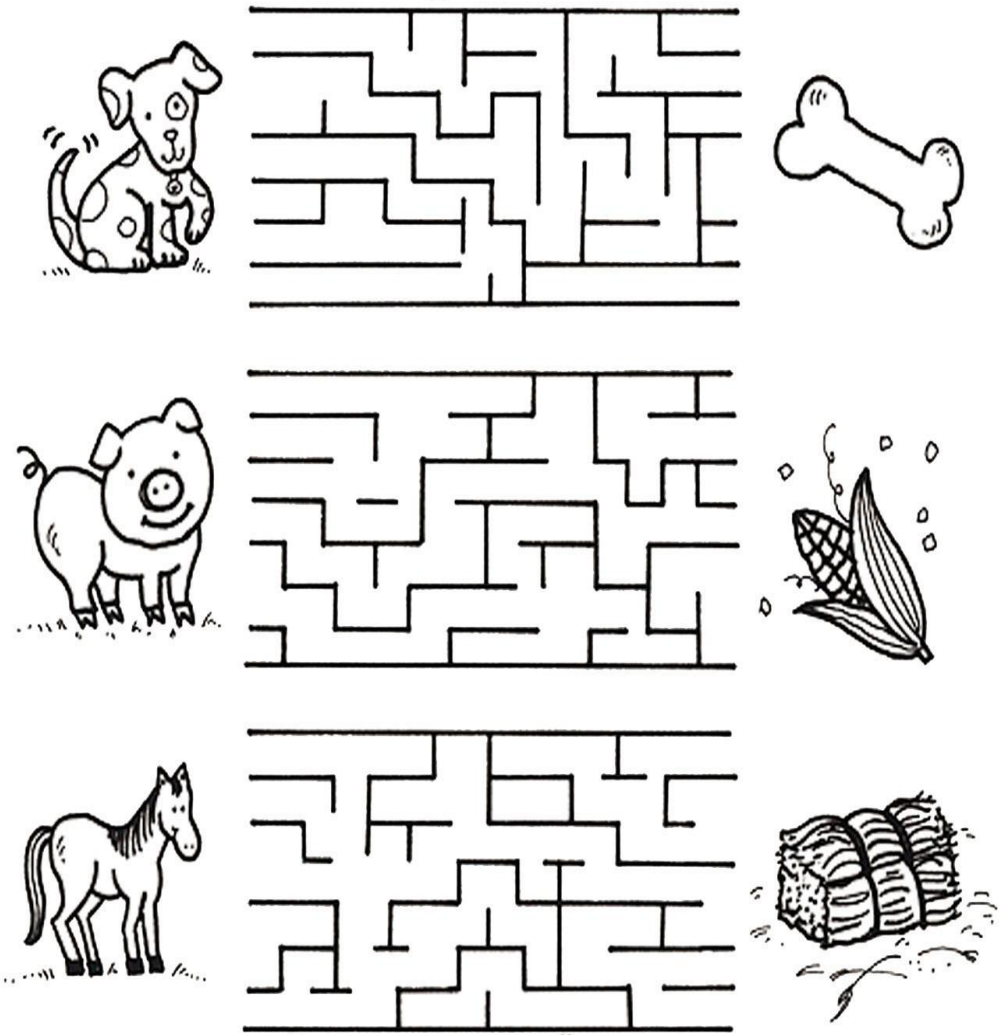

Помоги животным найти их еду

Raskraski.link

Найди точно такую же шапочку. Раскрась их

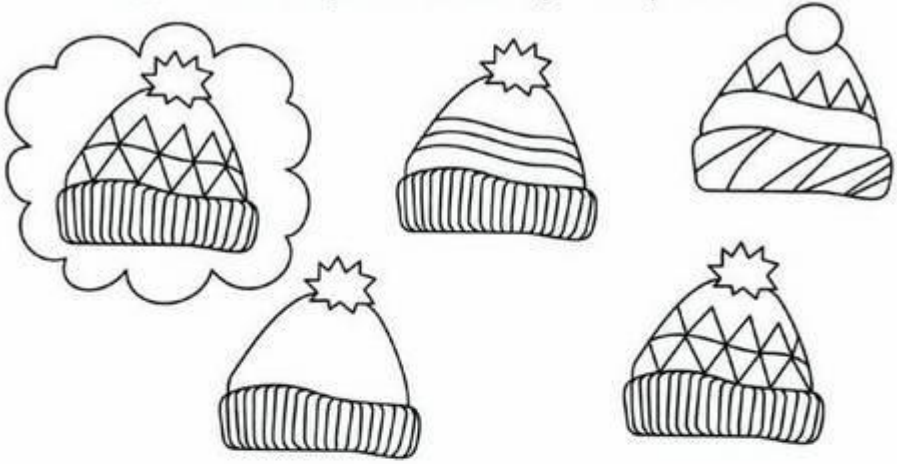

Найди лишний предмет и раскрась.

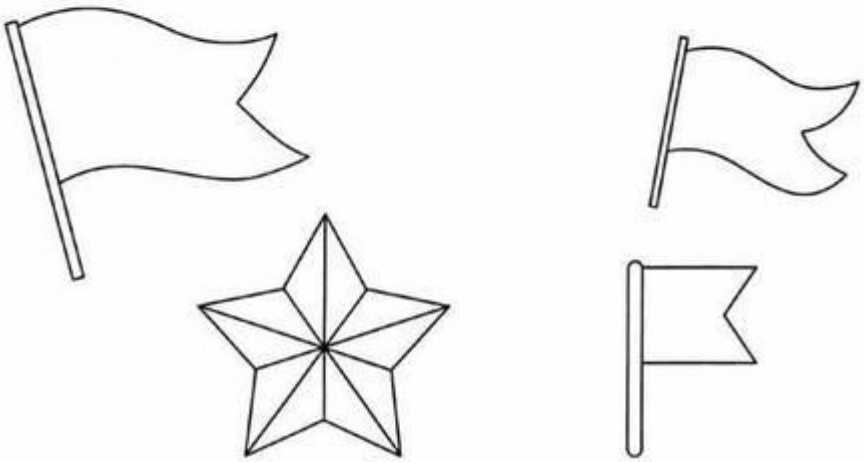

Найди на картинке круги ○, прямоугольники □ и треугольники △.

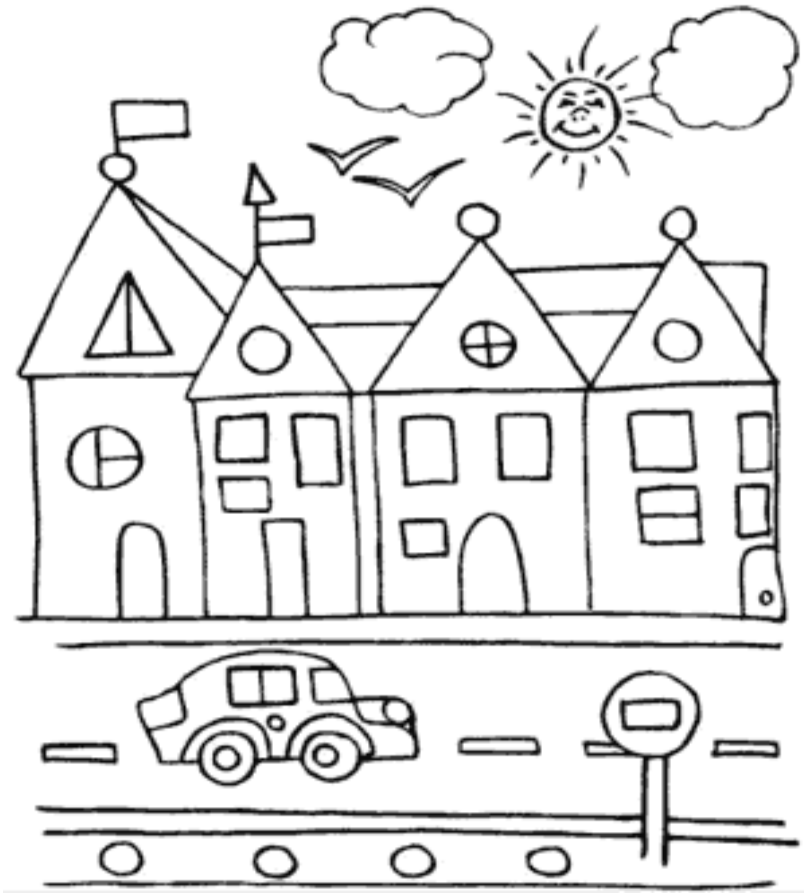

Высокий — низкий

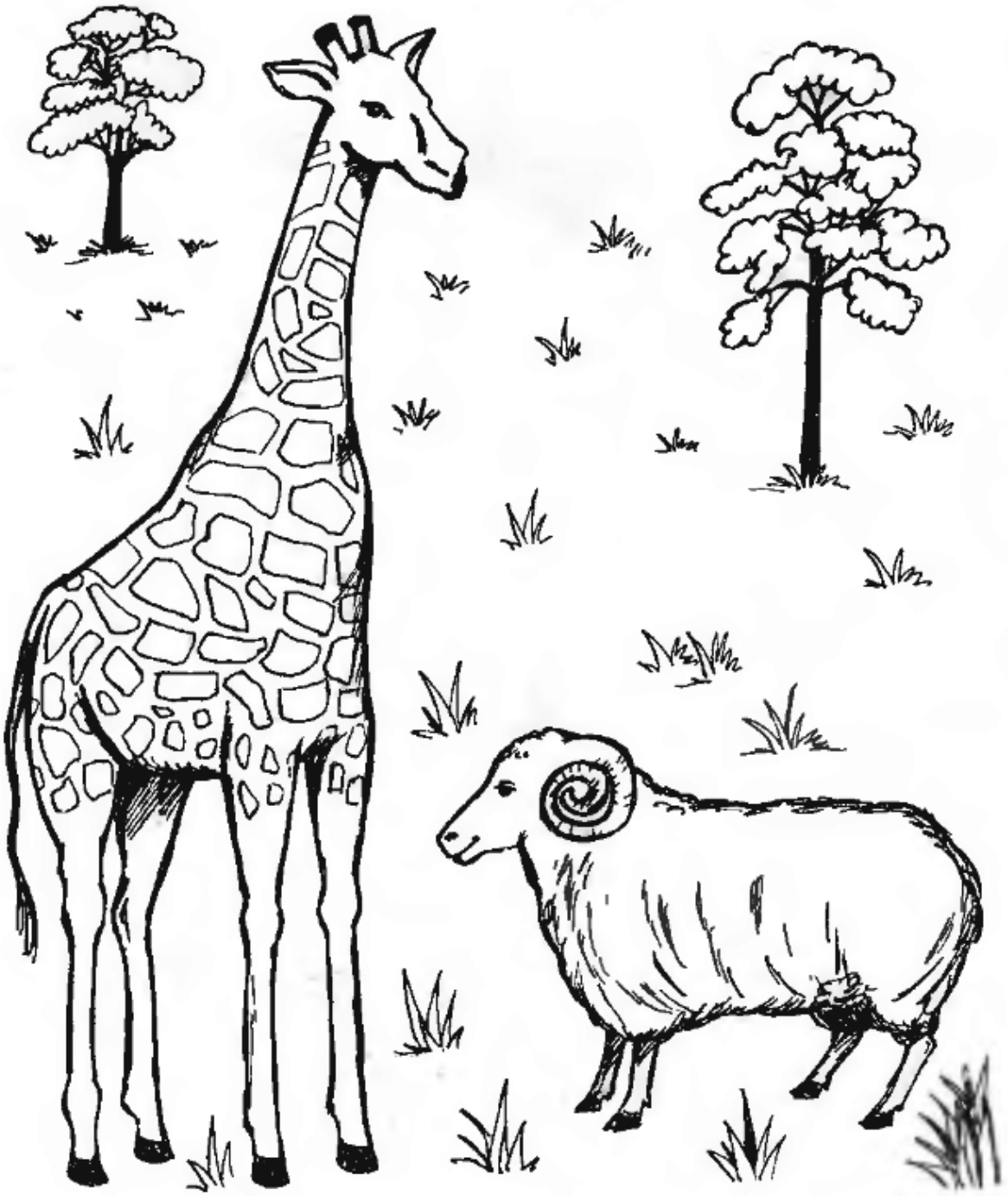

Кто на рисунке высокий, а кто — низкий?

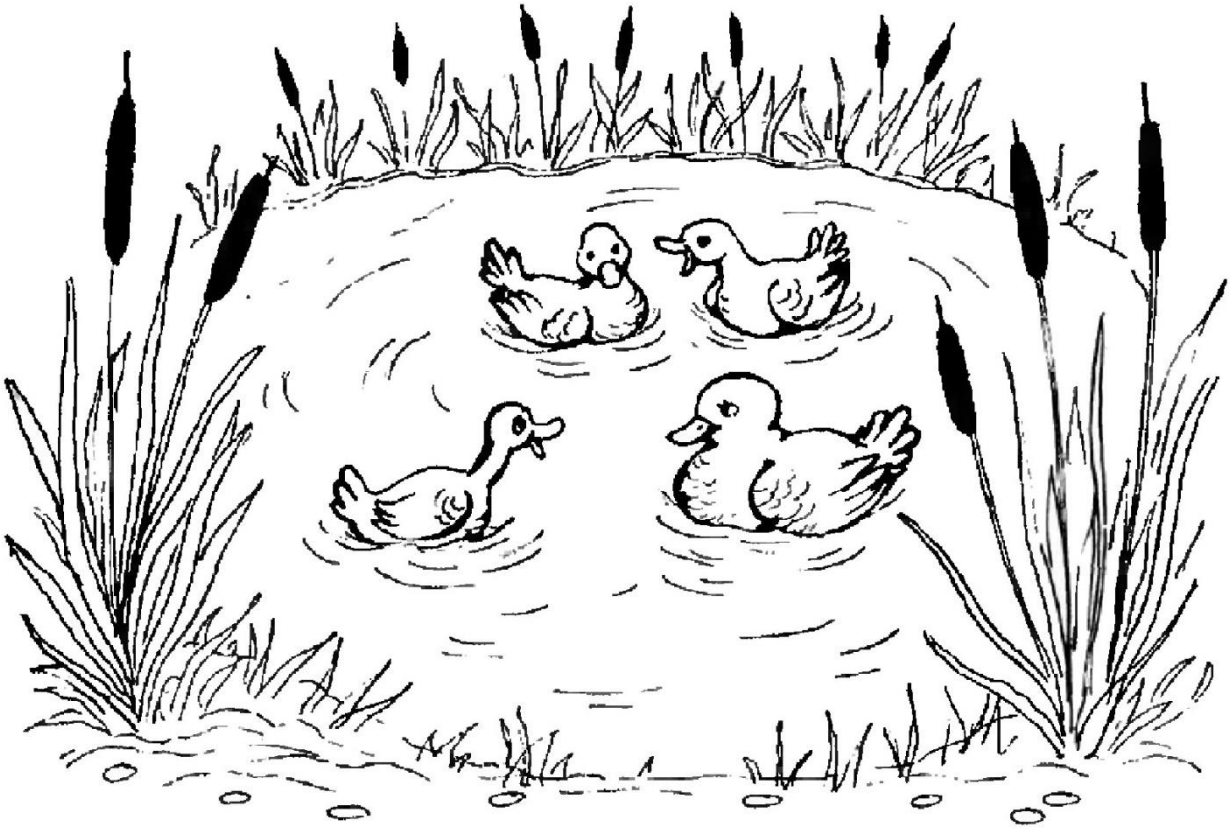

Найди самую толстую утку и раскрась ей клюв. Самой худой утке нарисуй рыбку.
Сосчитай сколько всего уток нарисовано.

Учимся проводить вертикальные линии:

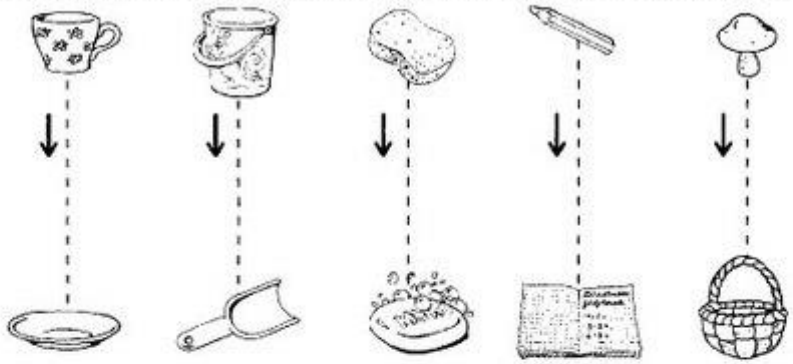

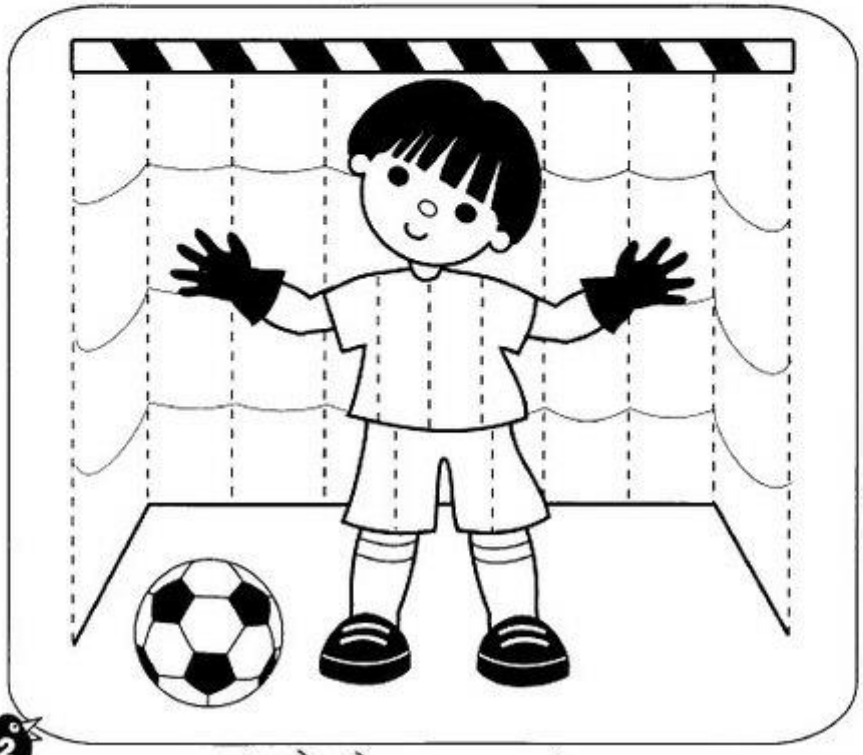

- Объясни, почему эти предметы взаимосвязаны.

http://www.liveinternet.ru/users/maknika/

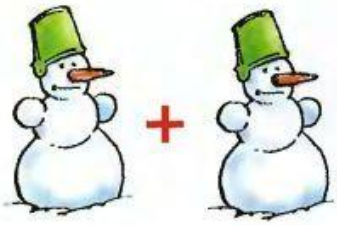

Реши примеры.
Запиши ответы в клеточки.

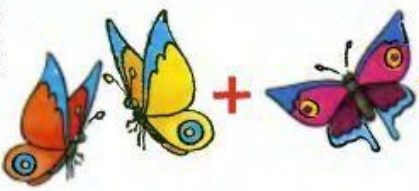

+

= 2

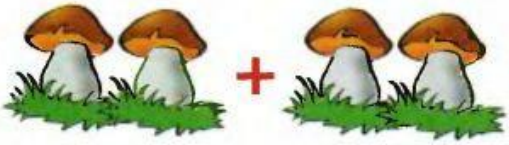

+

= ☐

+

= ☐

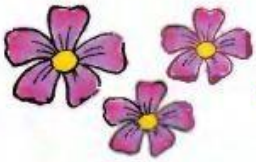
+
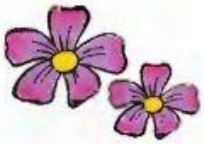
= ☐

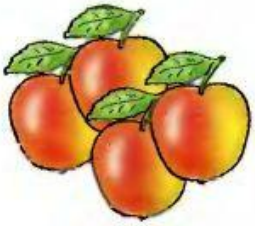
+
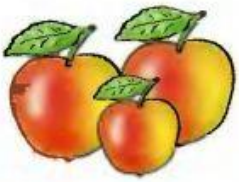
= ☐

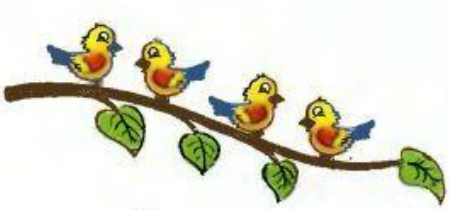
+
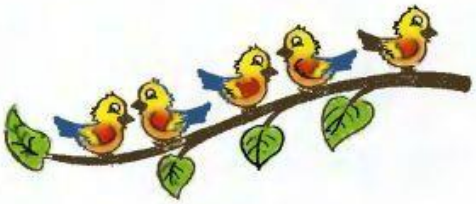
= ☐

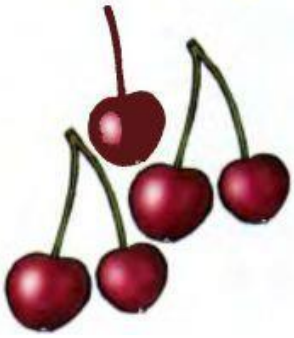
+
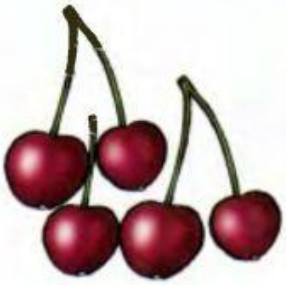
= ☐

michutka.3dn.ru

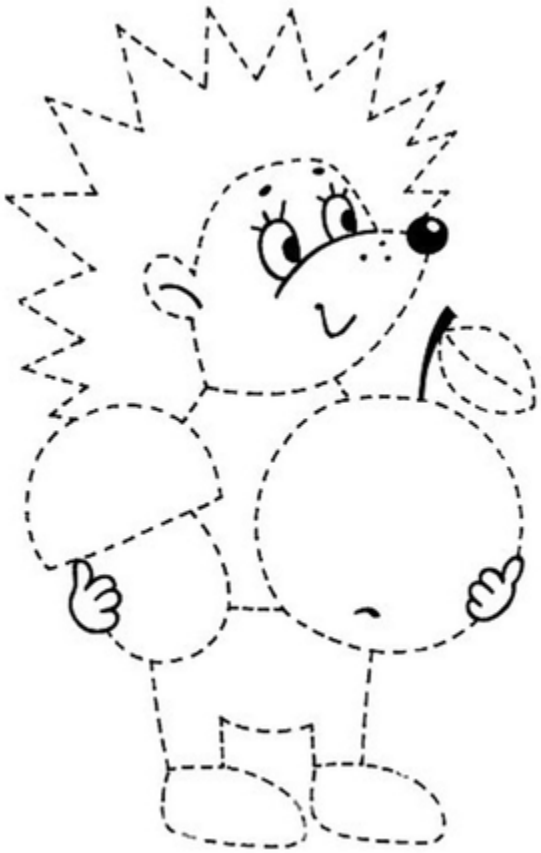

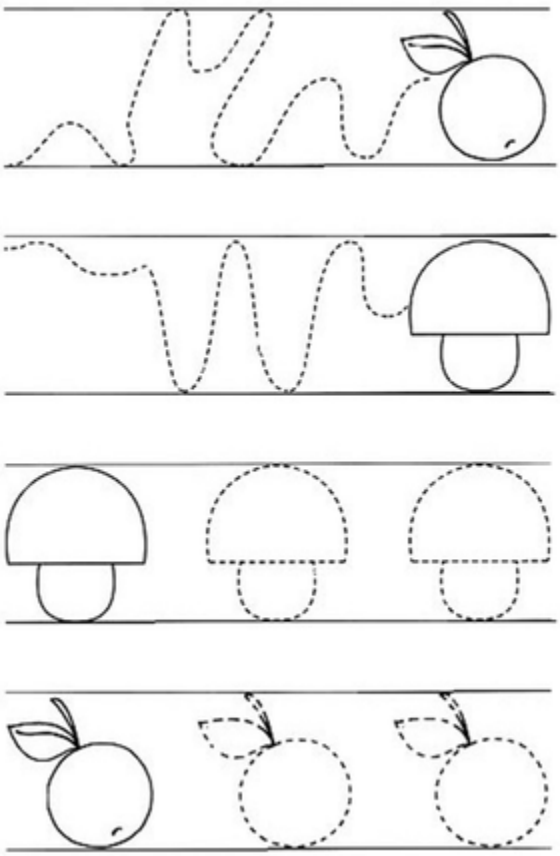

УМОЗАКЛЮЧЕНИЯ

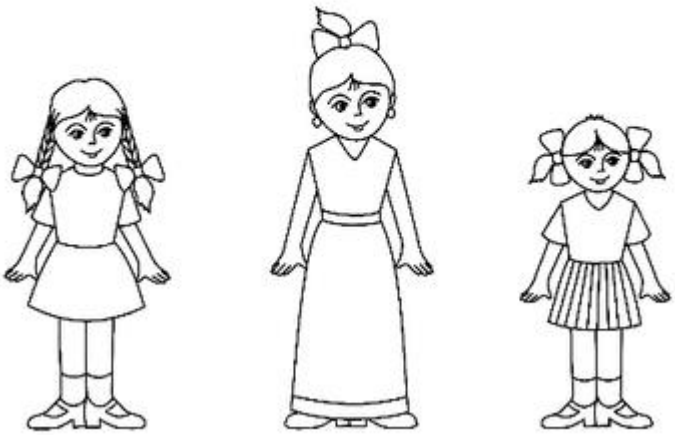

Аня ниже Маши, Маша ниже Лены. Кто самая высокая? Раскрась. Кто самая низкая? Обведи.

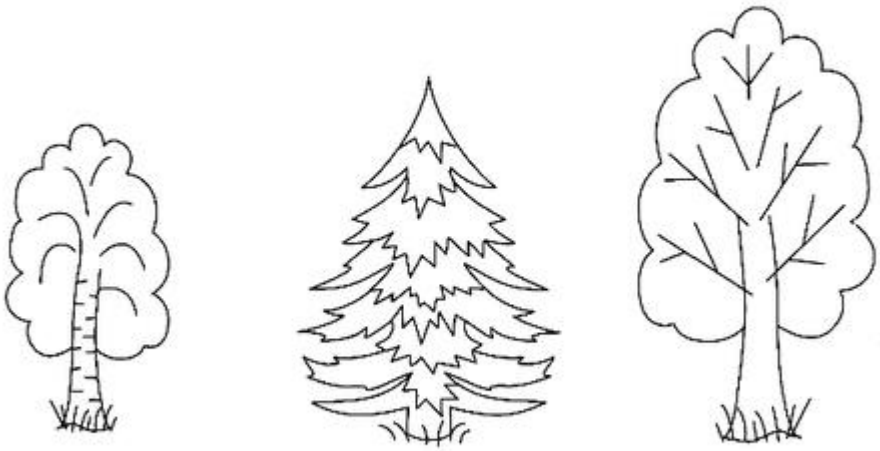

Росли три дерева: берёза, ель и тополь. Берёза ниже ели, ель ниже тополя. Какое дерево самое высокое - раскрась, самое низкое - обведи.

http://www.liveinternet.ru/users/maknika/